2026-07-04.22:25:04

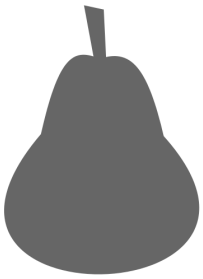 6 węzłów	Obrysuj krzywymi beziera
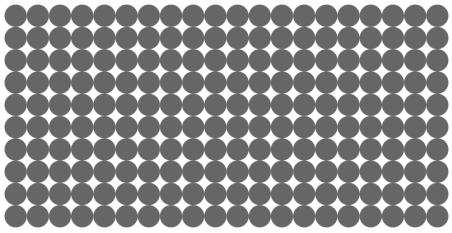 20x10	Rozmieść obiekty
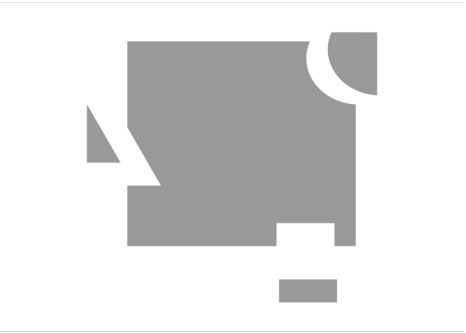	Przeprowadź operacje logiczne
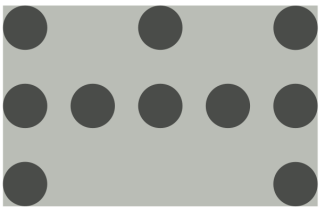	Wyrównaj obiekty
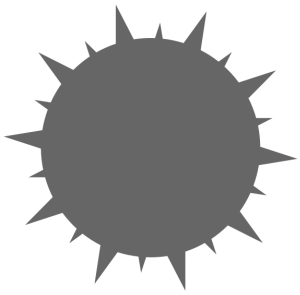	Utwórz kompozycję